15. **Résous** les opérations en complétant les flèches.

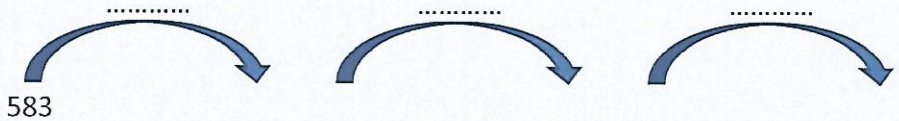

583 + 357 =

952 – 574 =

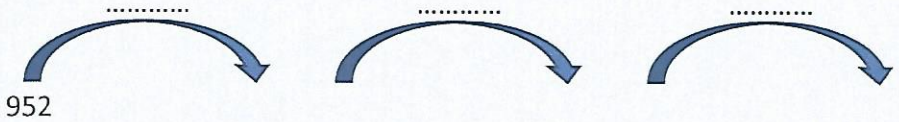

366 + 295 =

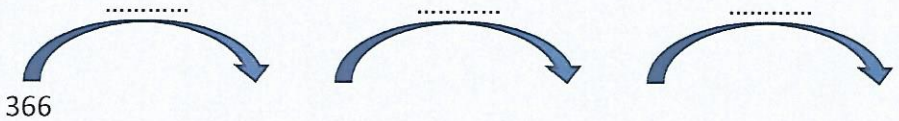

334 – 196 =

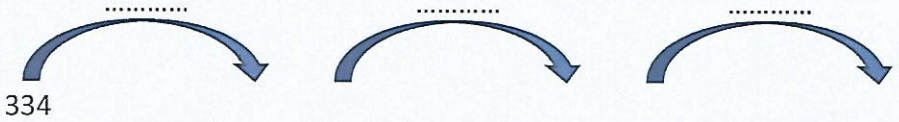

673 + 158 =

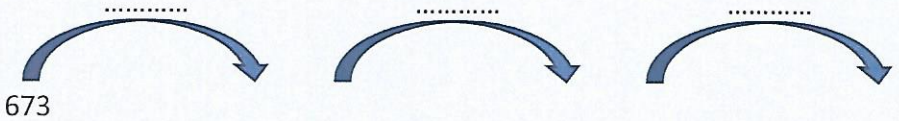

842 – 578 =

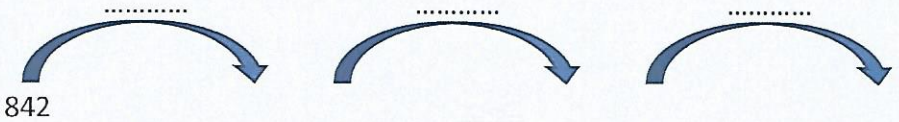

445 + 497 =

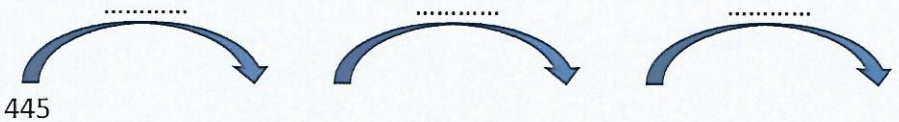

552 –

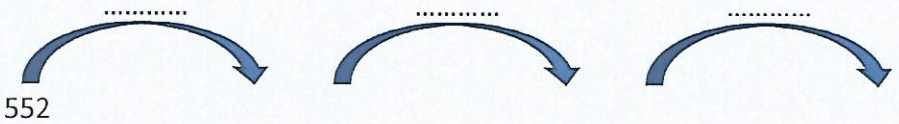

379 =